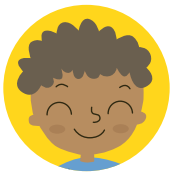

Regarde bien les chiffres. Dessine sous chaque nuage autant de gouttes d'eau que le chiffre l'indique. Regarde d'abord l'exemple.

1

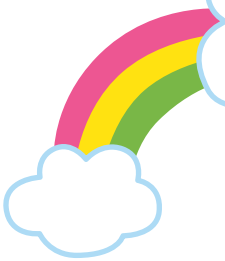

2

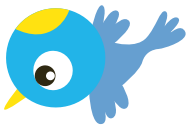

3

4

5

6

7

8

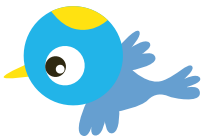

9

10

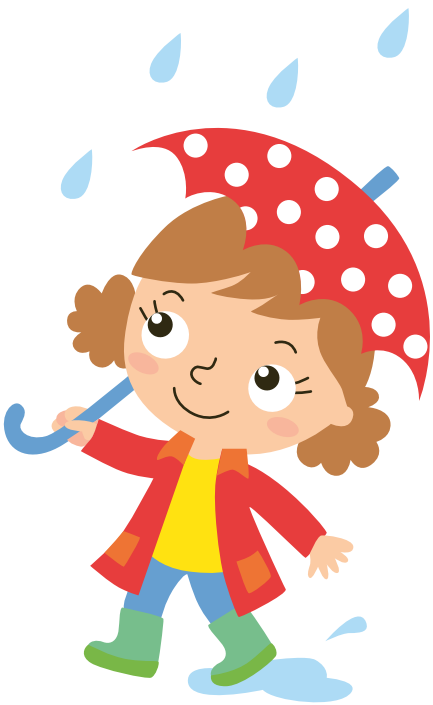

Apprendre à connaître les chiffres et à compter jusqu'à 10

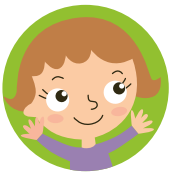

Les canetons avancent en file indienne. Regarde le chiffre écrit au début de chaque rangée et entoure autant de canetons.

5

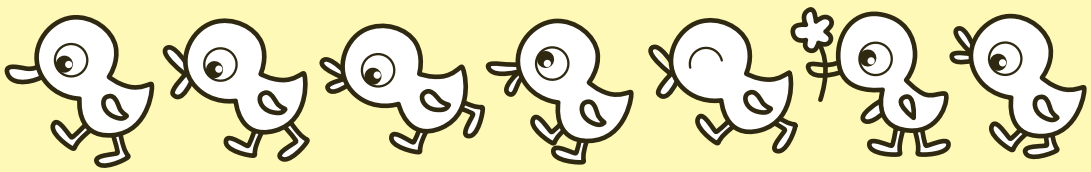

3

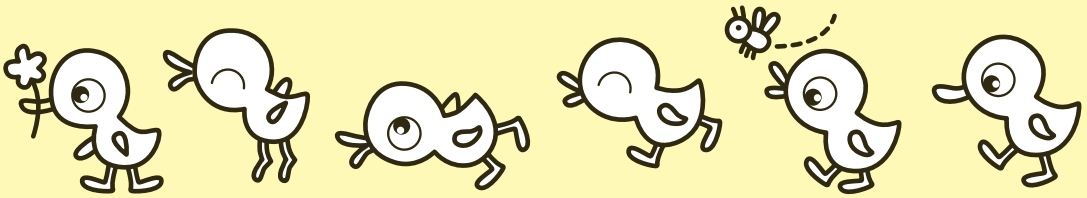

6

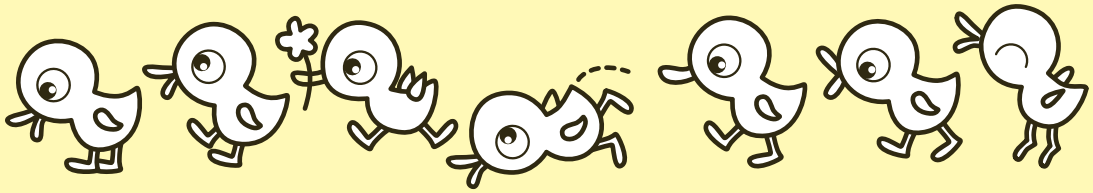

4

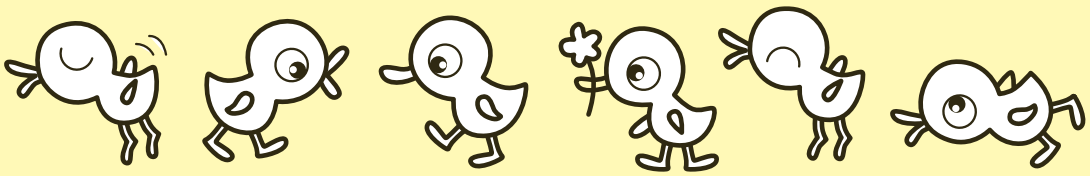

7

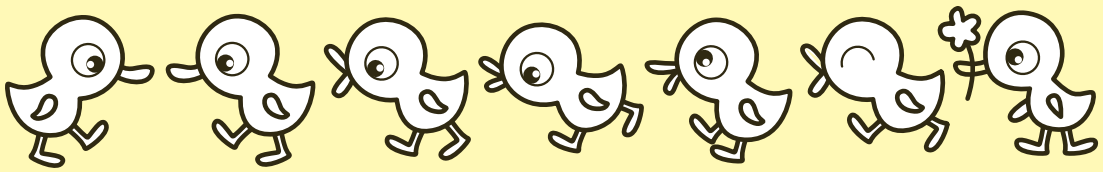

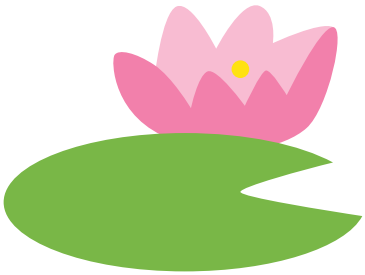

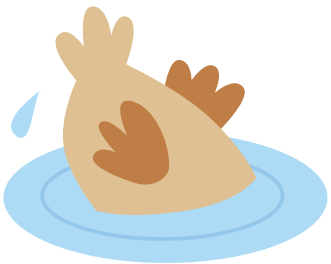

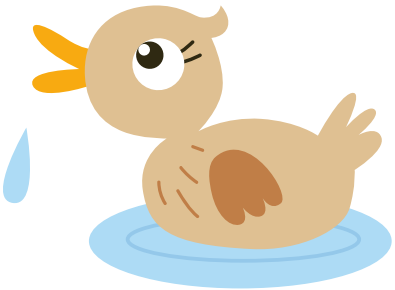

Comprendre la notion « autant de »

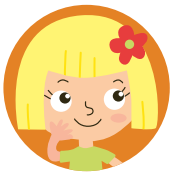

Regarde le chiffre qui se trouve à côté de chaque champignon. Dessine autant de points sur le champignon.

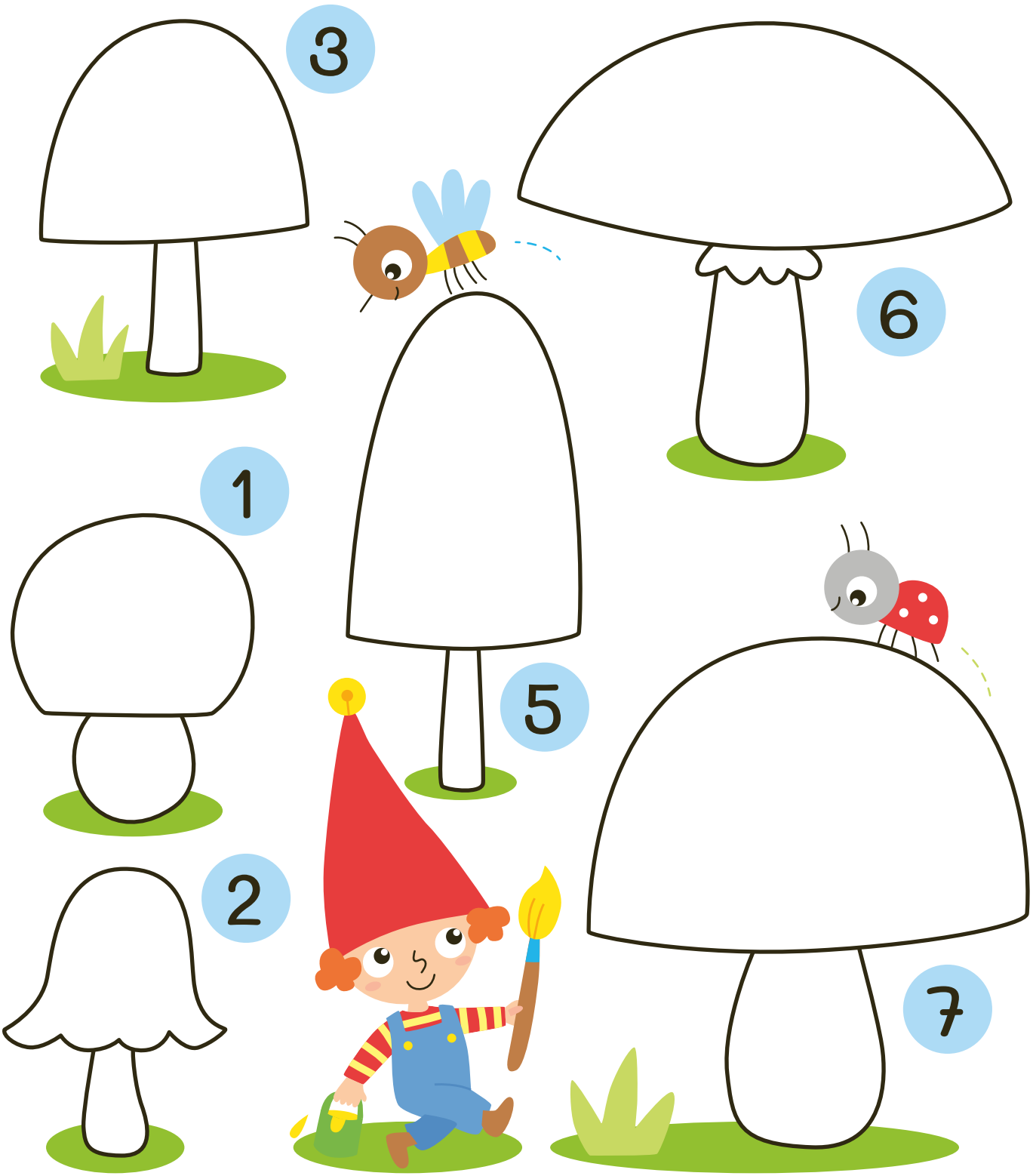

Apprendre à connaître les chiffres et à compter

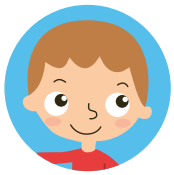

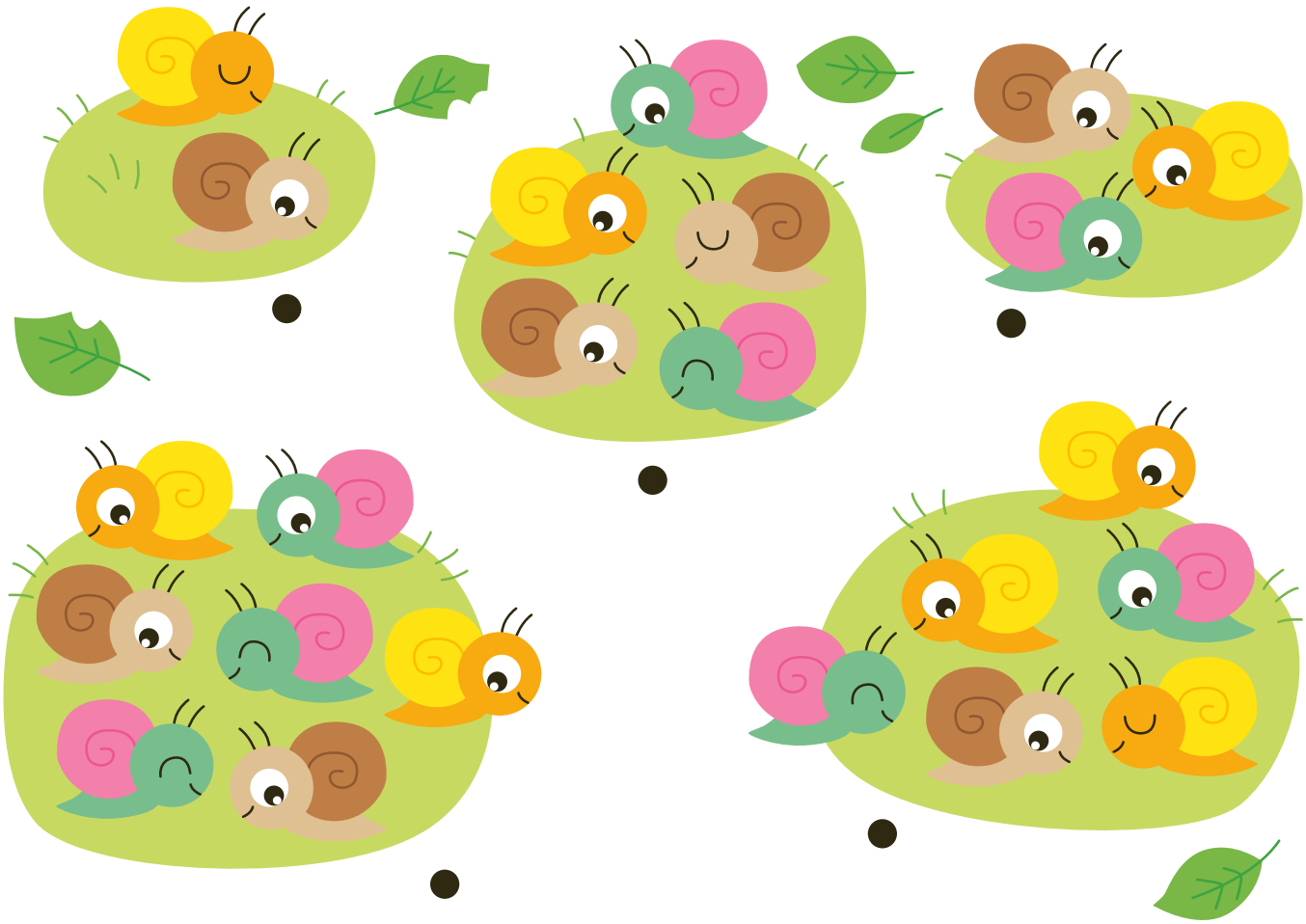

Dans chaque groupe, compte les escargots puis relie le groupe à son chiffre. Réécris le chiffre dans la case.

2	3	5	6	7
.....	.....	.....	.....	.....

Apprendre à connaître les chiffres, à les écrire et à compter